Napravite slijedeće tablice:

IME I PREZIME, RAZRED			datum
OSNOVNI ALATI	Uloga ikone	Na kojoj kartici se nalaze naredbe za ….	*Ubaci proizvoljan isječak crteža*
	Uloga ikone	umetanje ilustracija	
	Uloga ikone	pisanje teksta u stupcima	
	Uloga ikone	traženje i zamjenu teksta	
NACRTAJ!	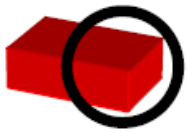	**NEVIDLJIVI ZNAKOVI**	*Nadopuni:*
		..... ¶	**Na kartici Polazno nalaze se sljedeće grupe naredbi:** ✓ međuspremnik ✓ font ✓ … ✓ … ✓ …
	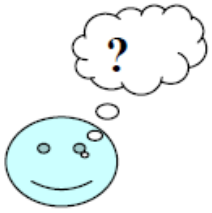	Napiši ime tipke na tipkovnici koja stvara nevidljive znakove.	
		$P = \frac{a^2\sqrt{3}}{4}$	

	1	2	3
	4	5	6

a. Širine stupaca su, redom: 4.1, 2.13, 3.17 i 3.49 cm
b. Visine redaka su, redom: 0.5, 2 i 1.86 cm.
11, (1 bod)Dokument spremite pod imenom tablica.doc u vašu podmapu.
12. (3 boda) Ispod tablice postavite tabulatore na 4 cm, 8 cm i na 12 cm, primijenite ih i napišite slijedeći tekst:

Oblikujte slijedeći višerazinski popis.

A. Unutarnja memorija
- ***A.1. ROM***
  - **A.1.a PROM**
  - A.1.b EPROM
  - A.1.c EAPROM
- ***A.2. RAM***
  - A.2.a DRAM
  - A.2.b SRAM
  - A.2.c SDRAM

B. Vanjska memorija
- ***B.1. Magnetski mediji***
  - B.1.a Cvrsti disk
  - B.1.b Disketa
  - B.1.c Prijenosni disk